Quale gruppo di foto è identico ad **A**? Quello sopra o quello sotto?

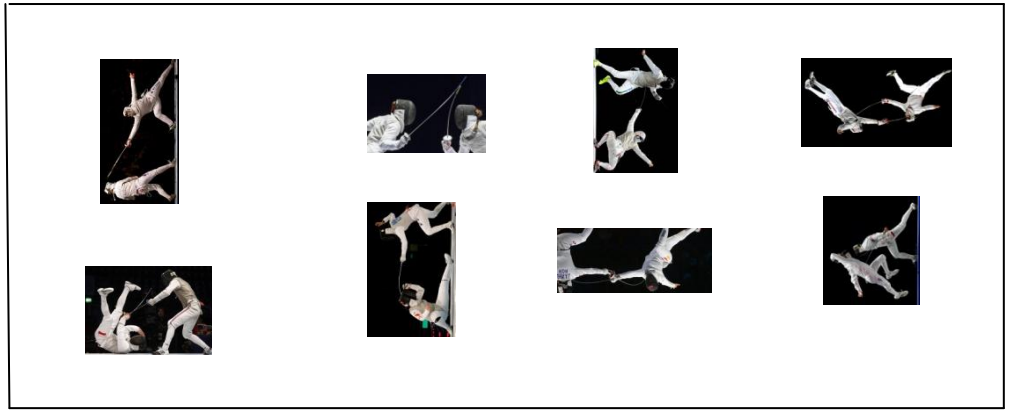

A

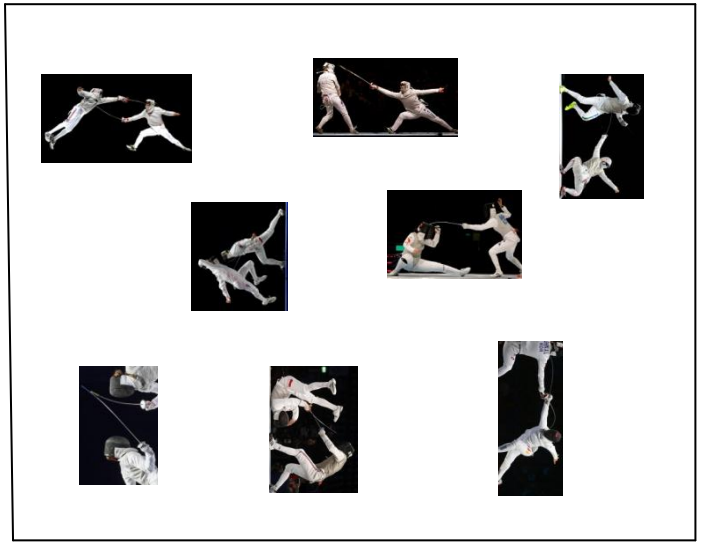

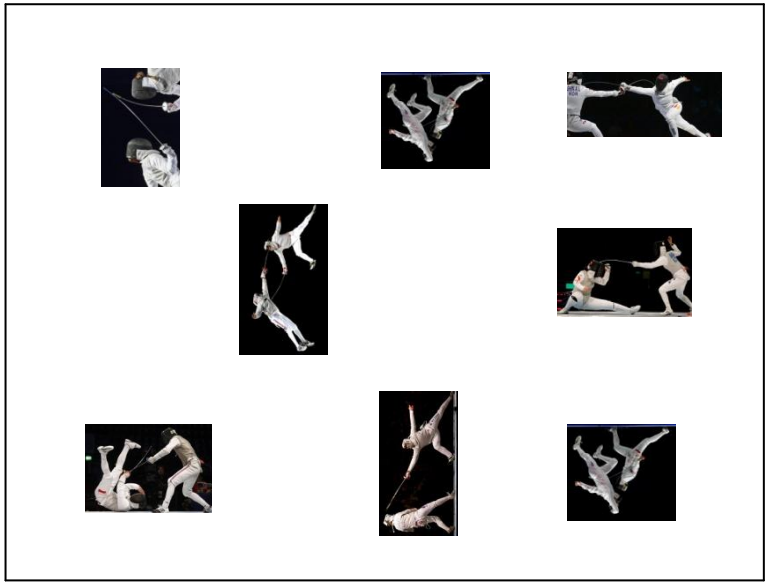

soluzione

Soluzione: **quello sopra** (infatti nel gruppo in basso la foto al centro della prima riga è uguale a quella dell'ultima riga a destra)

torna al gioco